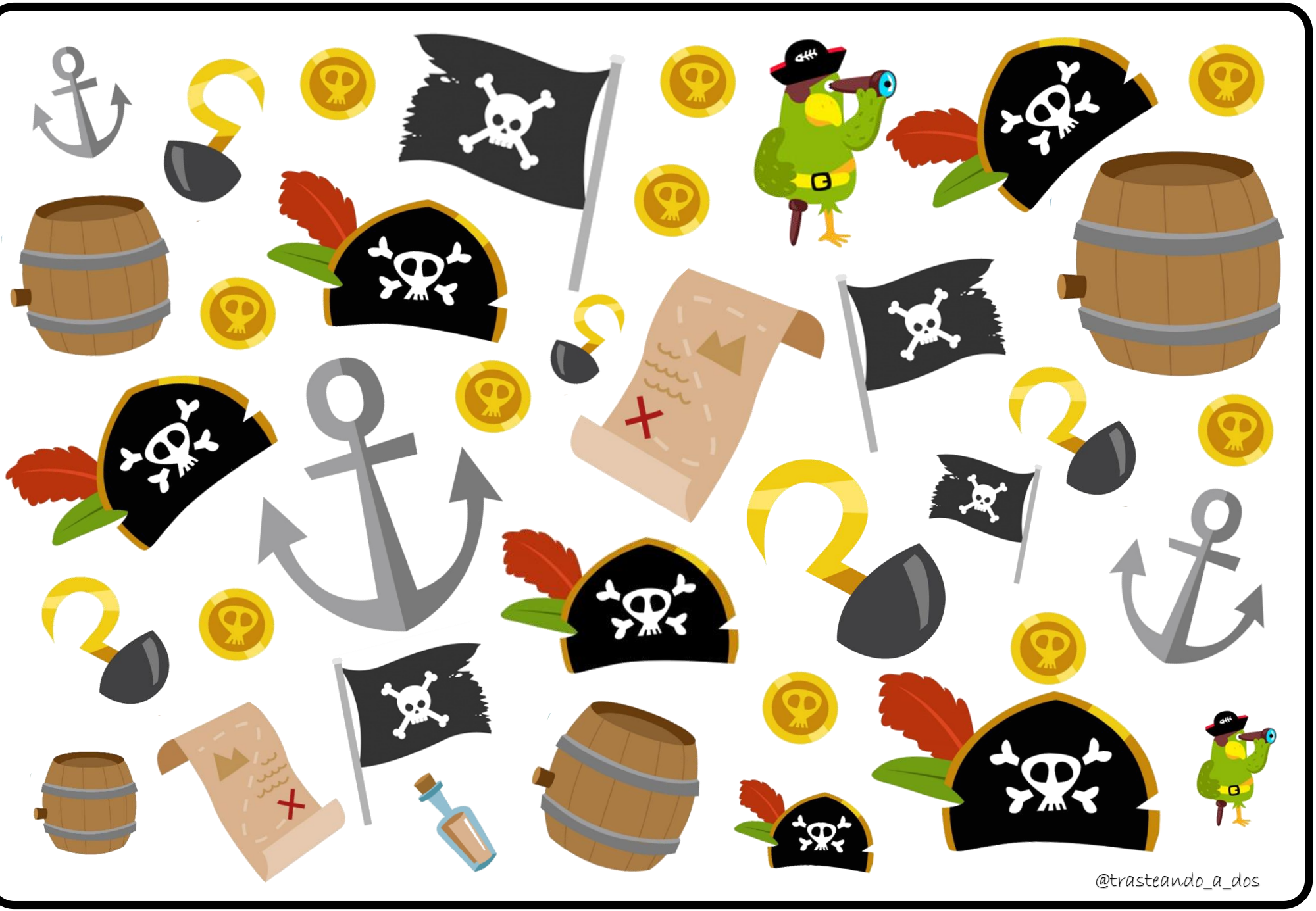
@trasteando_a_dos

ENCUENTRA EL BARRIL GRANDE

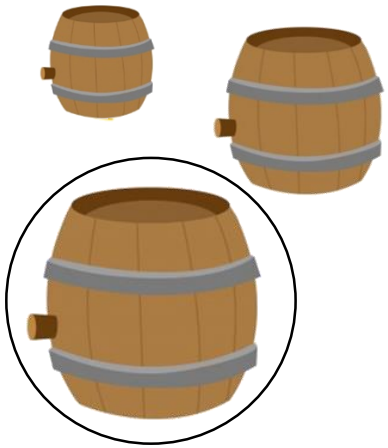

ENCUENTRA EL ANCLA PEQUEÑA

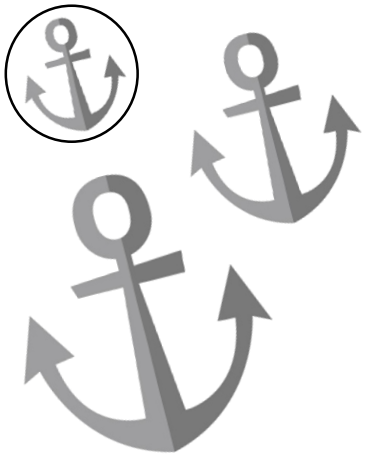

ENCUENTRA LA SOMBRERO GRANDE

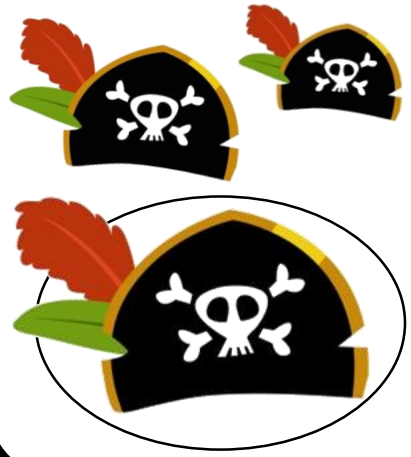

ENCUENTRA EL SOMBRERO PEQUEÑO

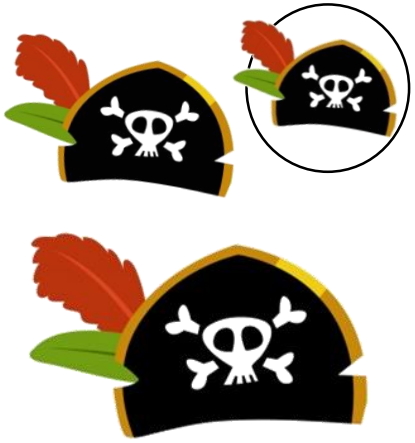

ENCUENTRA EL LORO GRANDE

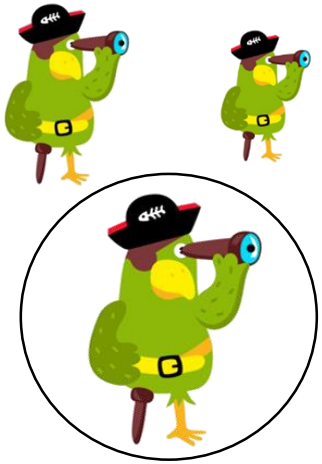

ENCUENTRA EL LORO PEQUEÑO

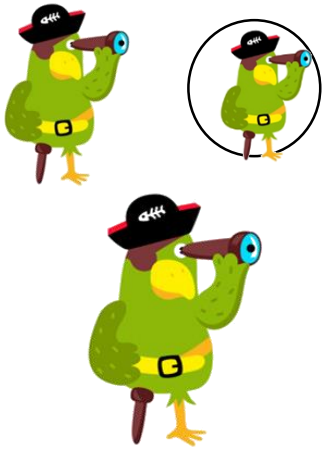

ENCUENTRA EL GARFIO GRANDE

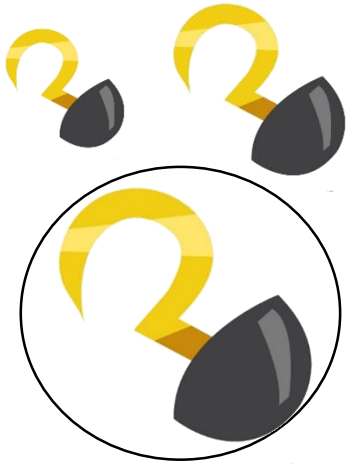

ENCUENTRA EL GARFIO PEQUEÑO

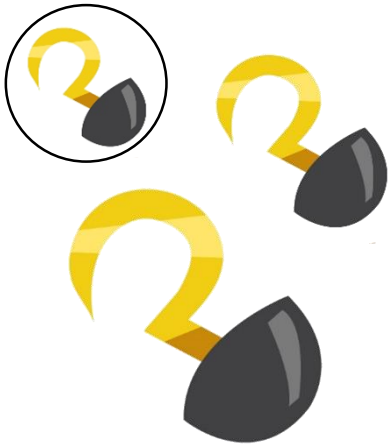

ENCUENTRA EL MAPA GRANDE

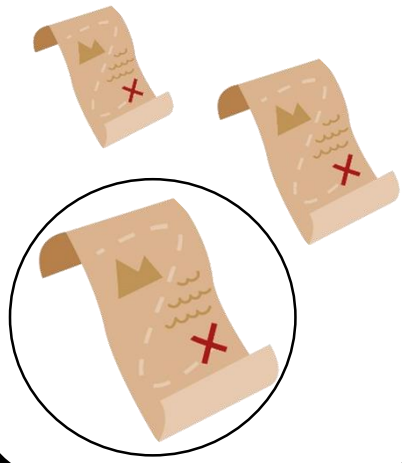

ENCUENTRA EL MAPA PEQUEÑO

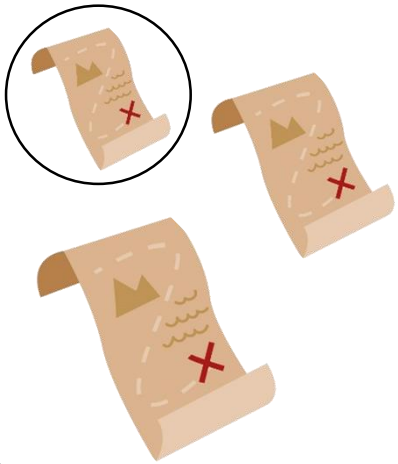

ENCUENTRA EL ANCLA GRANDE

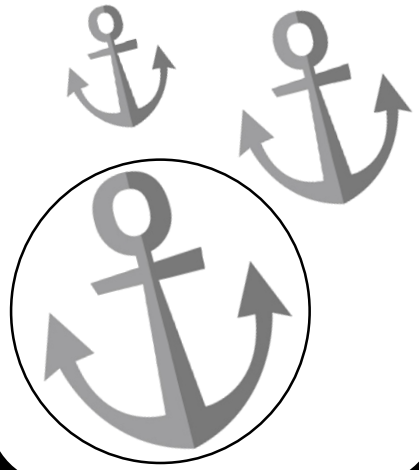

ENCUENTRA EL BARRIL PEQUEÑO

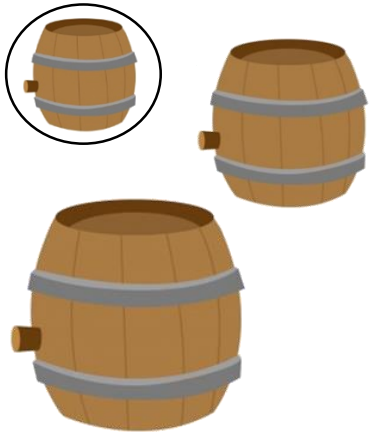

ENCUENTRA LA BOTELLA

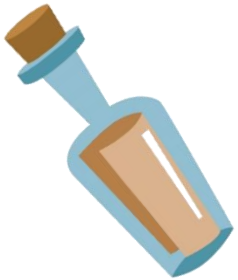

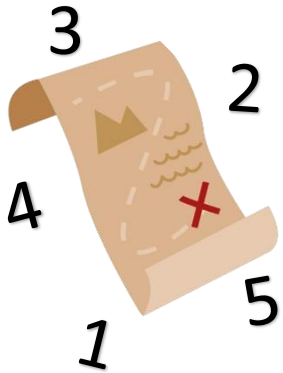

¿CUÁNTOS MAPAS HAY?

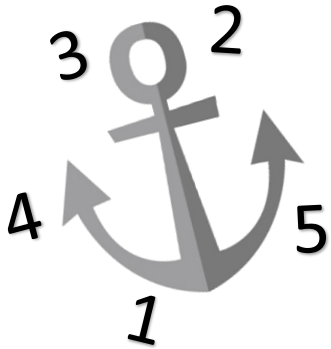

¿CUÁNTAS ANCLAS HAY?

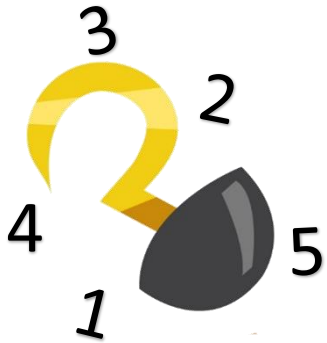

¿CUÁNTOS GARFIOS HAY?

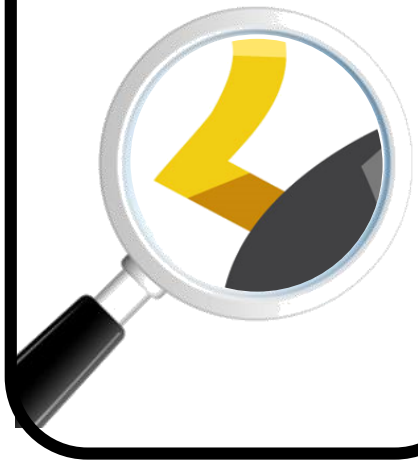

¿QUÉ OBJETO ES?

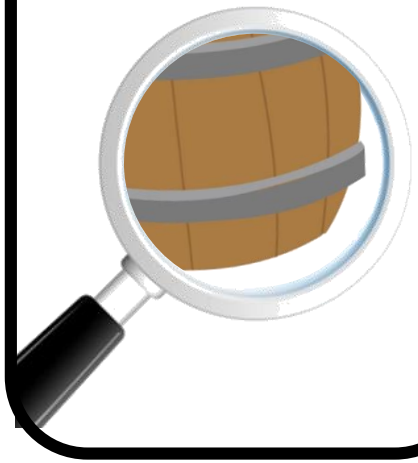

¿QUÉ OBJETO ES?

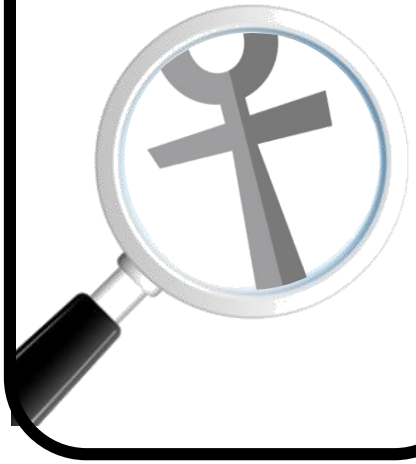

¿QUÉ OBJETO ES?

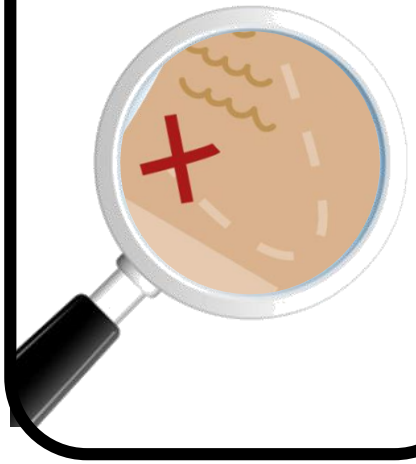

¿QUÉ OBJETO ES?

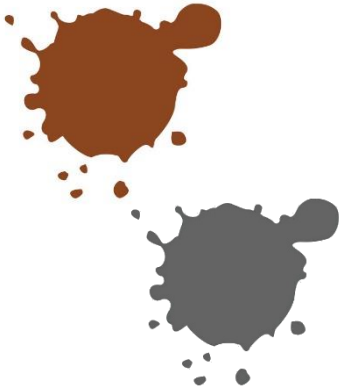

¿QUÉ OBJETO ES GRIS Y MARRÓN?

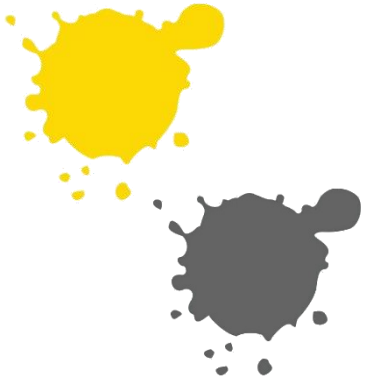

¿QUÉ OBJETO ES AMARILLO Y GRIS?

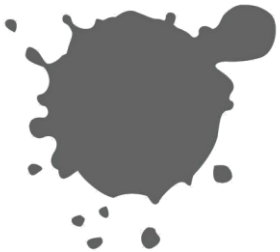

¿QUÉ OBJETO ES GRIS?

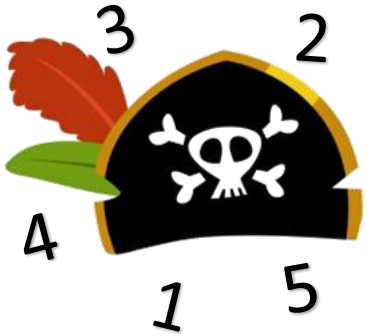

¿CUÁNTOS SOMBREROS HAY?

GRÁFICO DE BARRAS

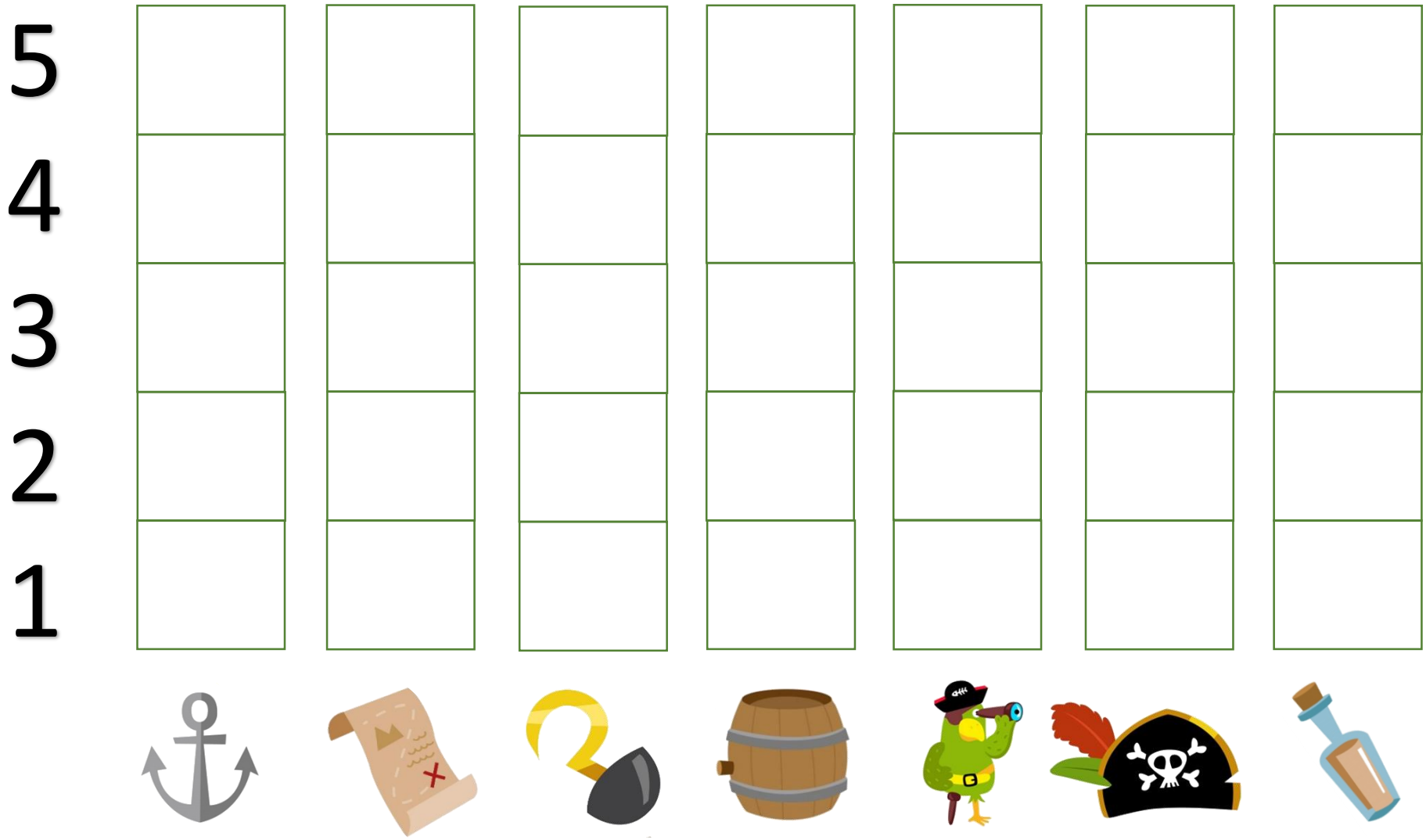

@trasteando_a_dos

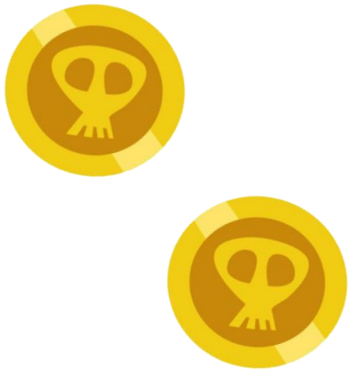

2

1

3

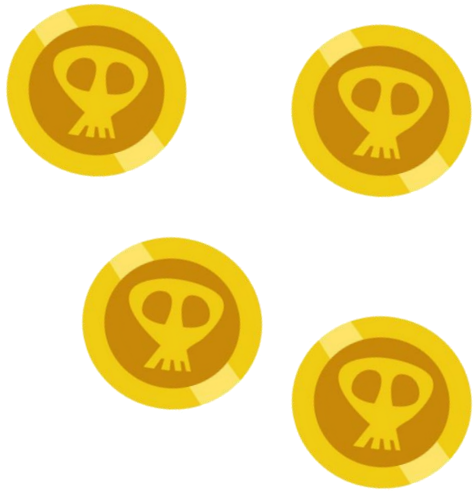

3

5

4

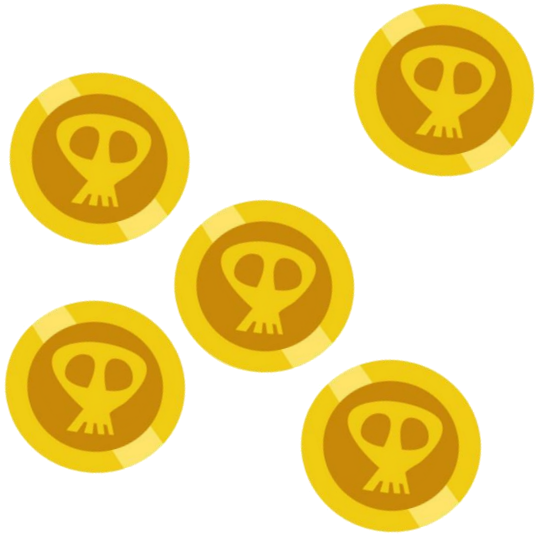

5

6

4

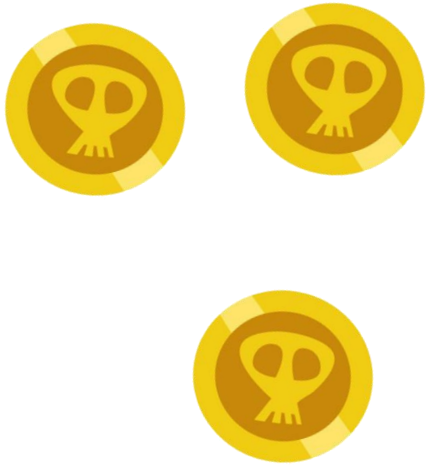

2

3

4

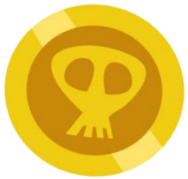

2

1

3

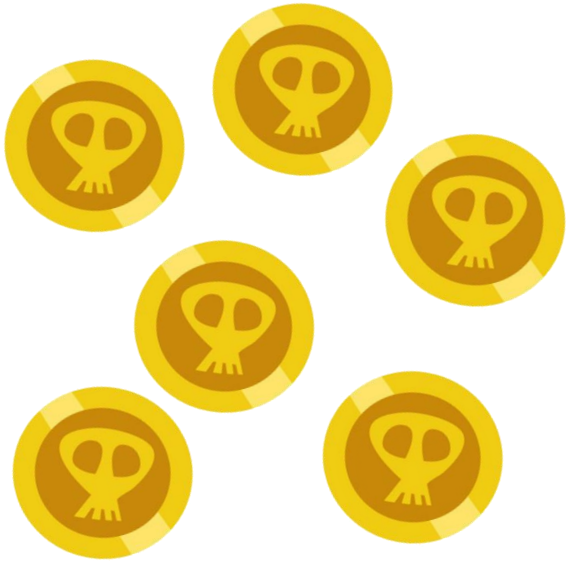

6

5

4

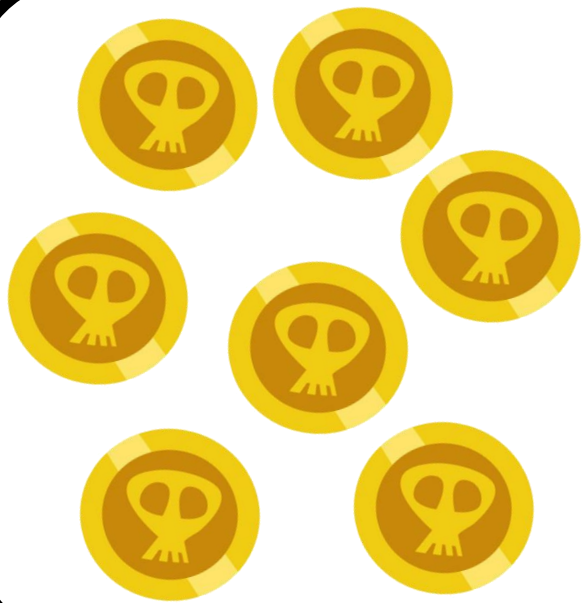

8

6

7

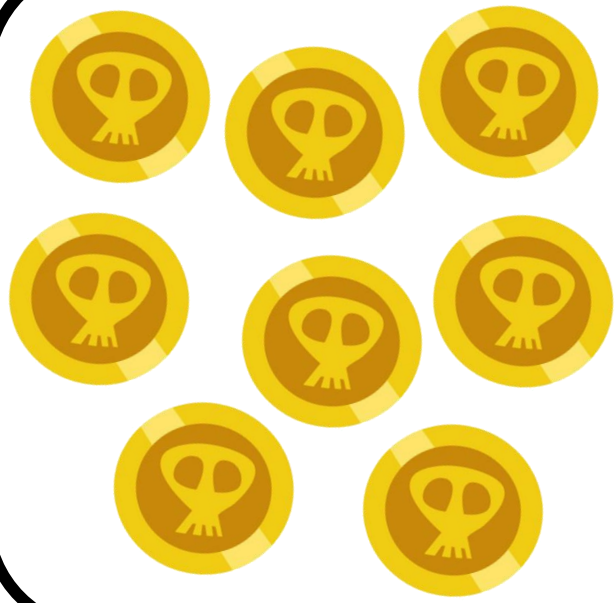

7

9

8

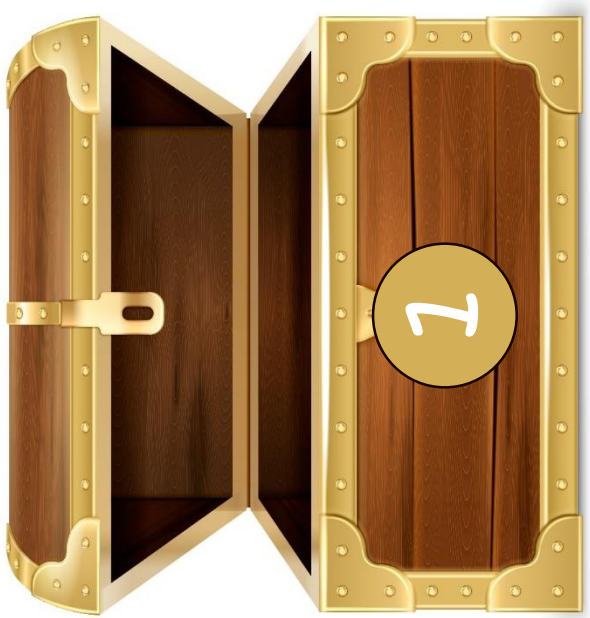
1

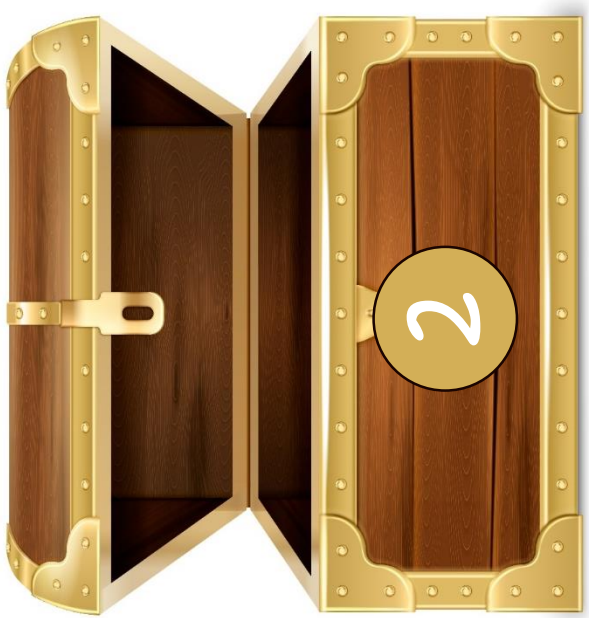
2

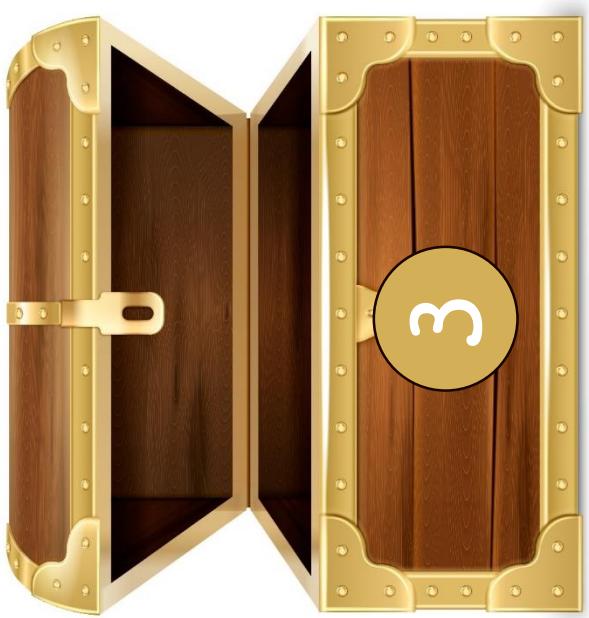
3

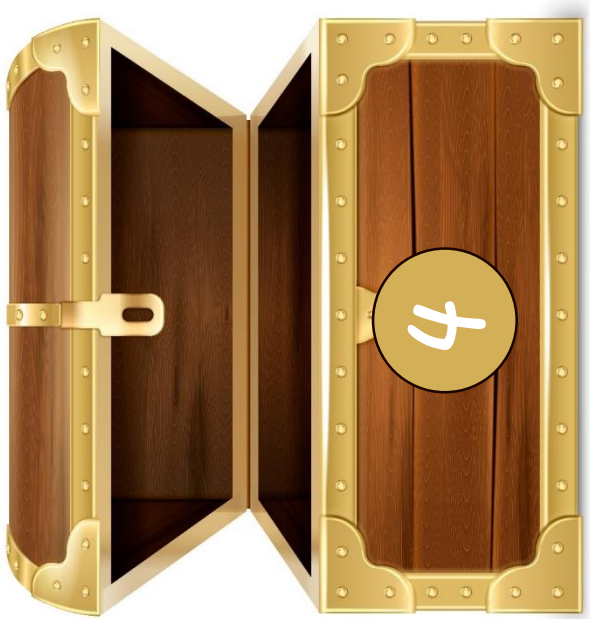
4

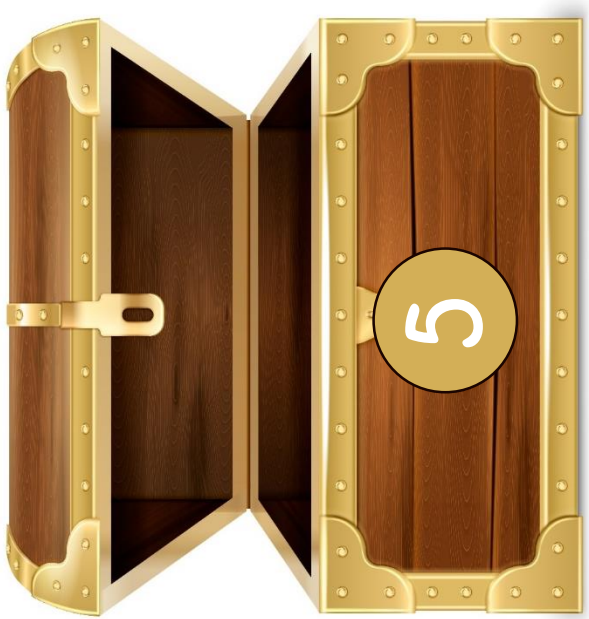
5

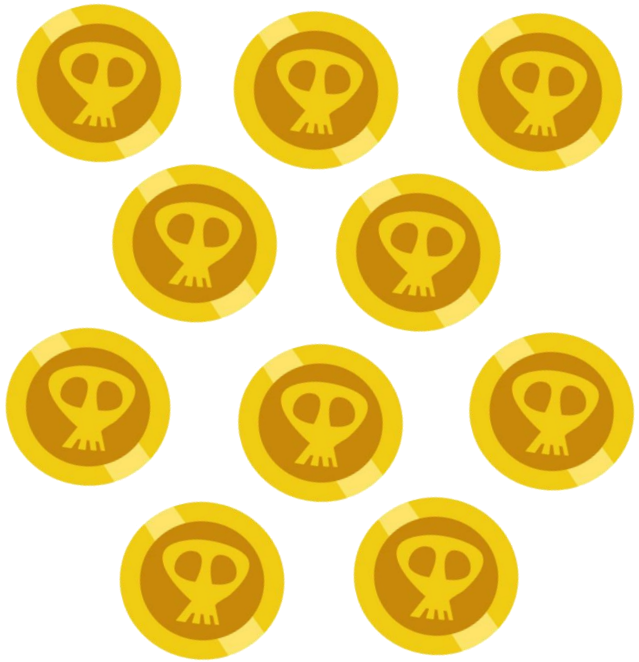

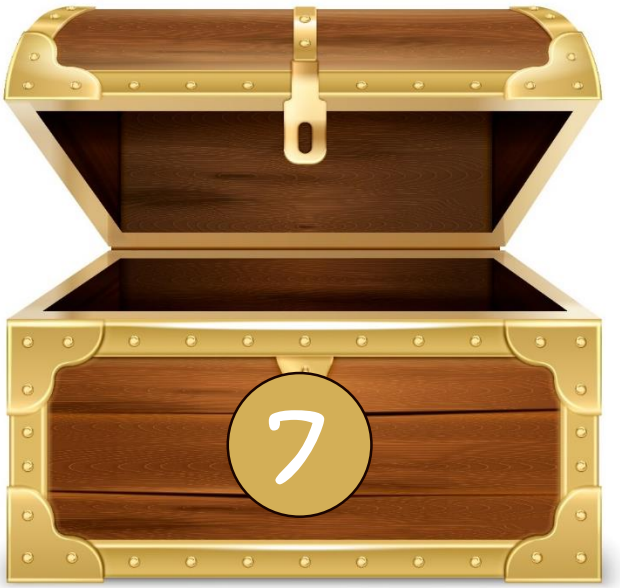
7

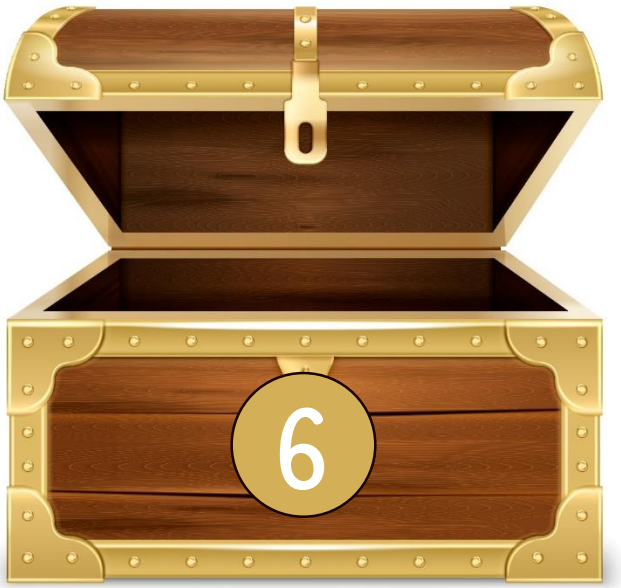
6

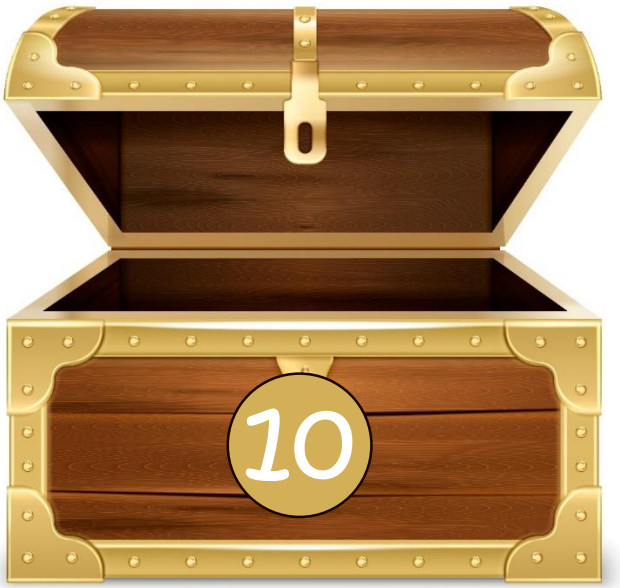
10

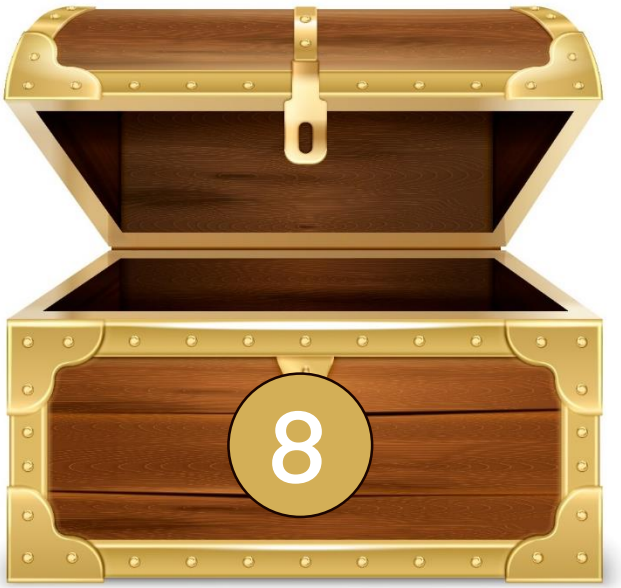
8

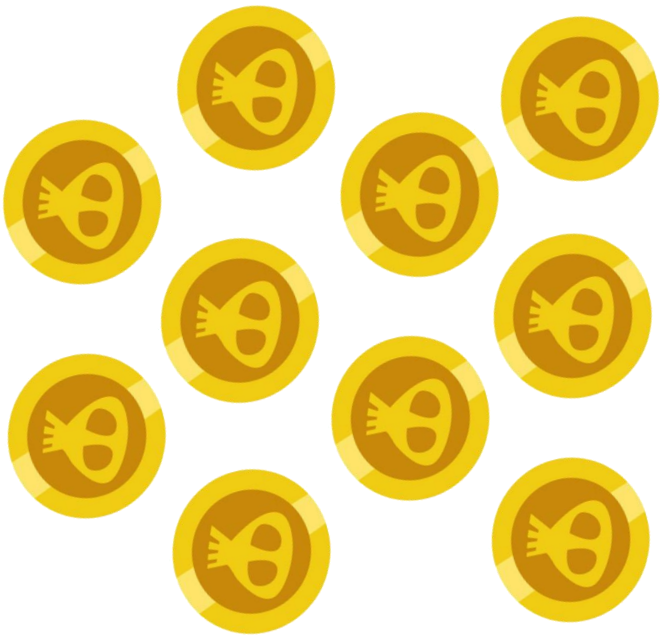

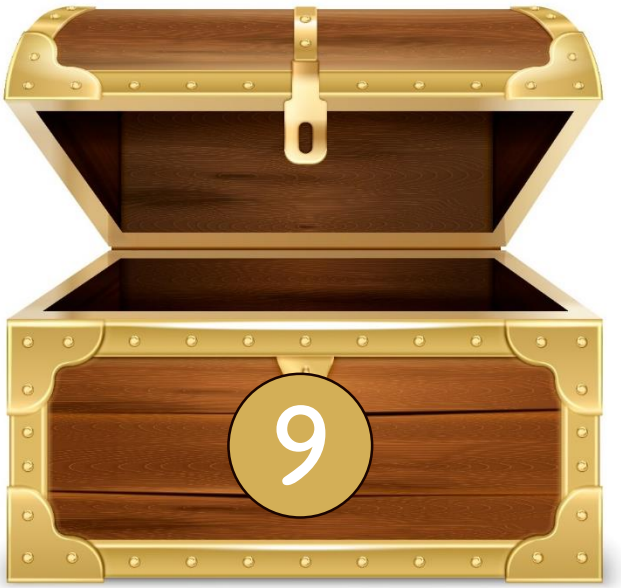
9

¿DE QUÉ FORMAS PODRIAS REPARTIR LAS MONEDAS EN ESTOS DOS COFRES?

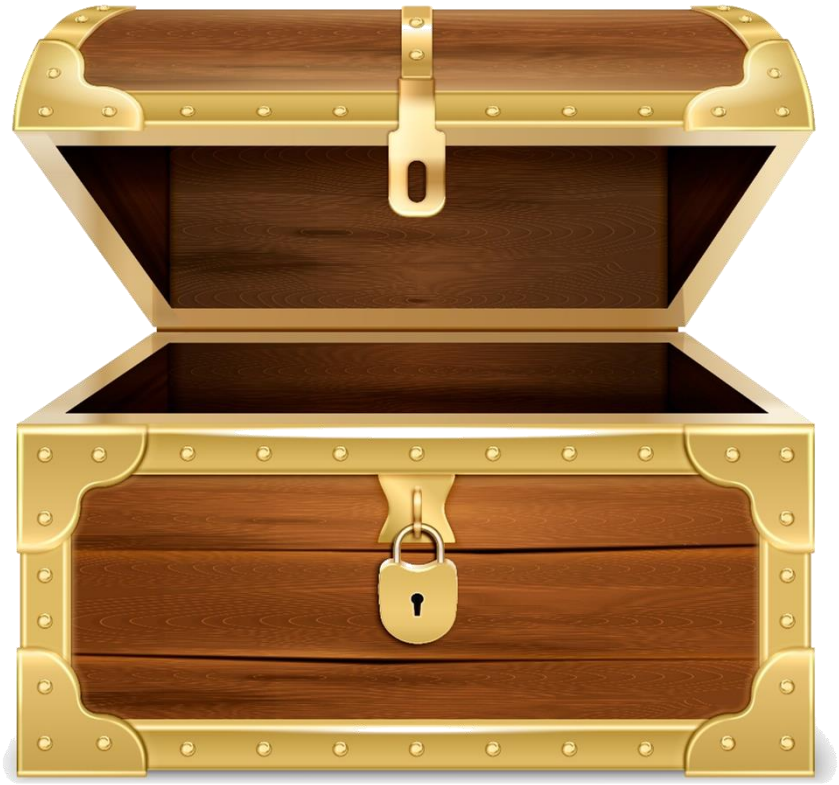

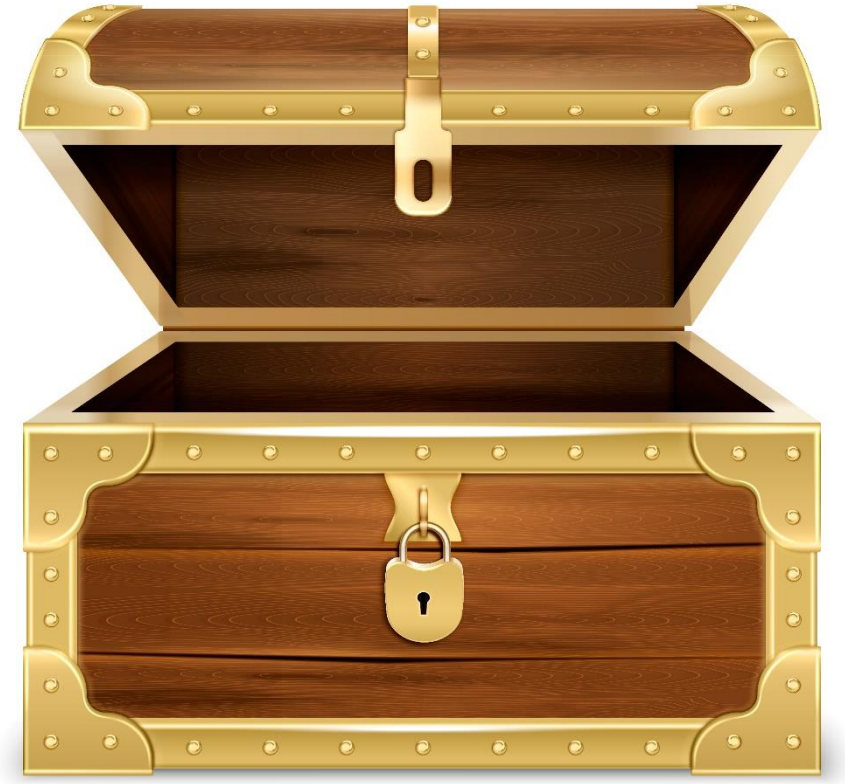

@trasteando_a_dos